Prénom : ..... Date : .....

10. Les figures

Révisions

1 Avec ta règle, termine le tracé des carrés suivants.

a)

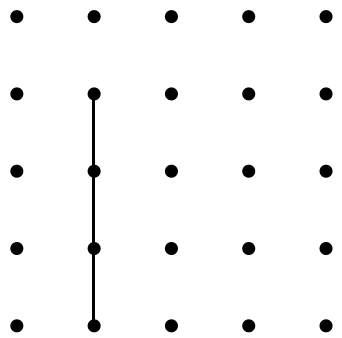

b)

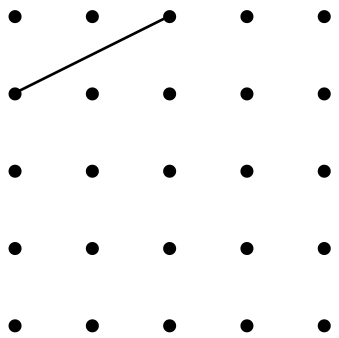

c)

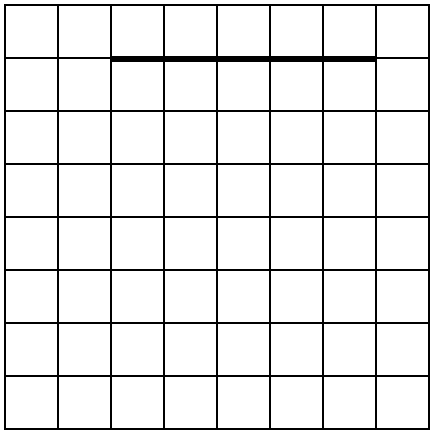

d)

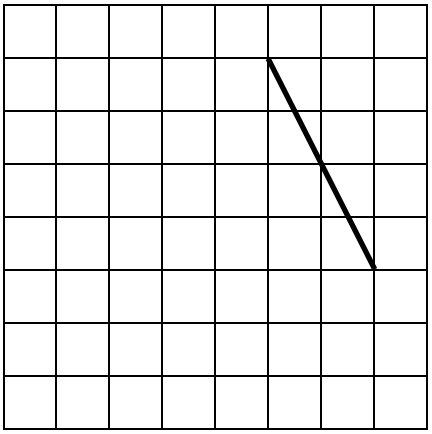

2 Avec ta règle graduée et ton équerre, termine le tracé des carrés suivants.

a)

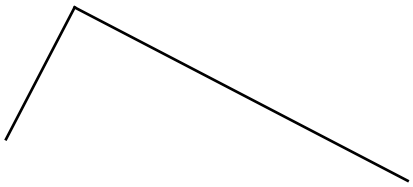

b)

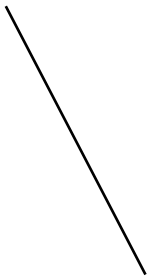

© La Librairie des Écoles 2018

Prénom : ..... Date : .....

3 Avec ta règle graduée et ton équerre, reproduis les triangles rectangles suivants.
Le point indique où se trouve l'angle droit.

a)

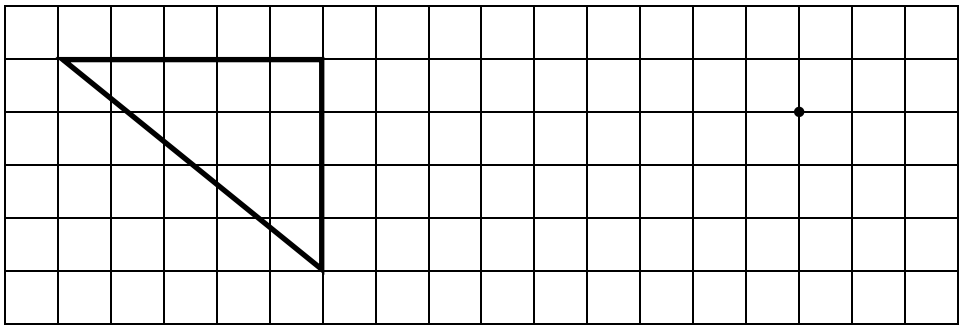

b)

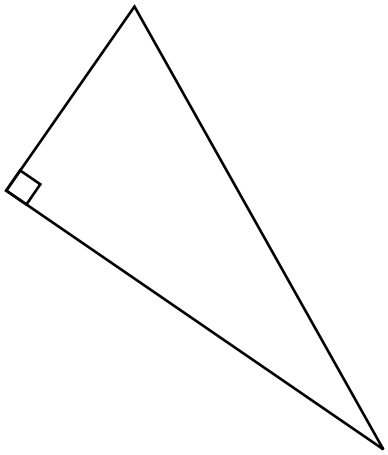

4 Avec ta règle graduée et ton équerre, trace un triangle rectangle tel que les côtés de l'angle droit mesurent 7 cm et 3 cm.
Le point indique où se trouve l'angle droit.

© La Librairie des Écoles 2018