



GÉOMÉTRIE

Construction de volumes 1



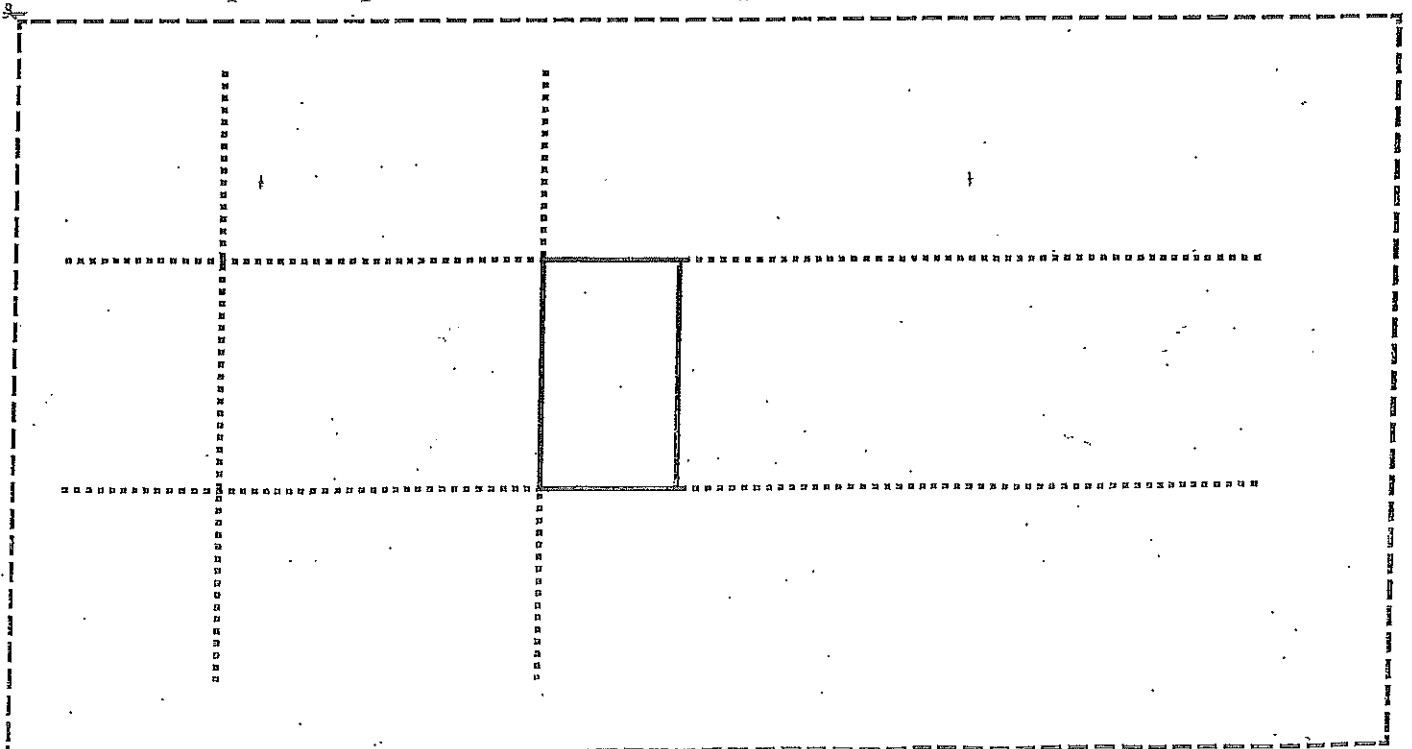
Un cube

- ▶ En t'aidant des lignes tracées, trace un patron de cube.
- ▶ Tu dessineras les 7 languettes.
- ▶ Tu découperas ton patron et tu construiras ton cube.



Un parallépipède rectangle

- ▶ En t'aidant des lignes tracées, trace un patron de parallépipède.
- ▶ Tu dessineras les 7 languettes.
- ▶ Tu découperas ton patron et tu construiras ton parallépipède.



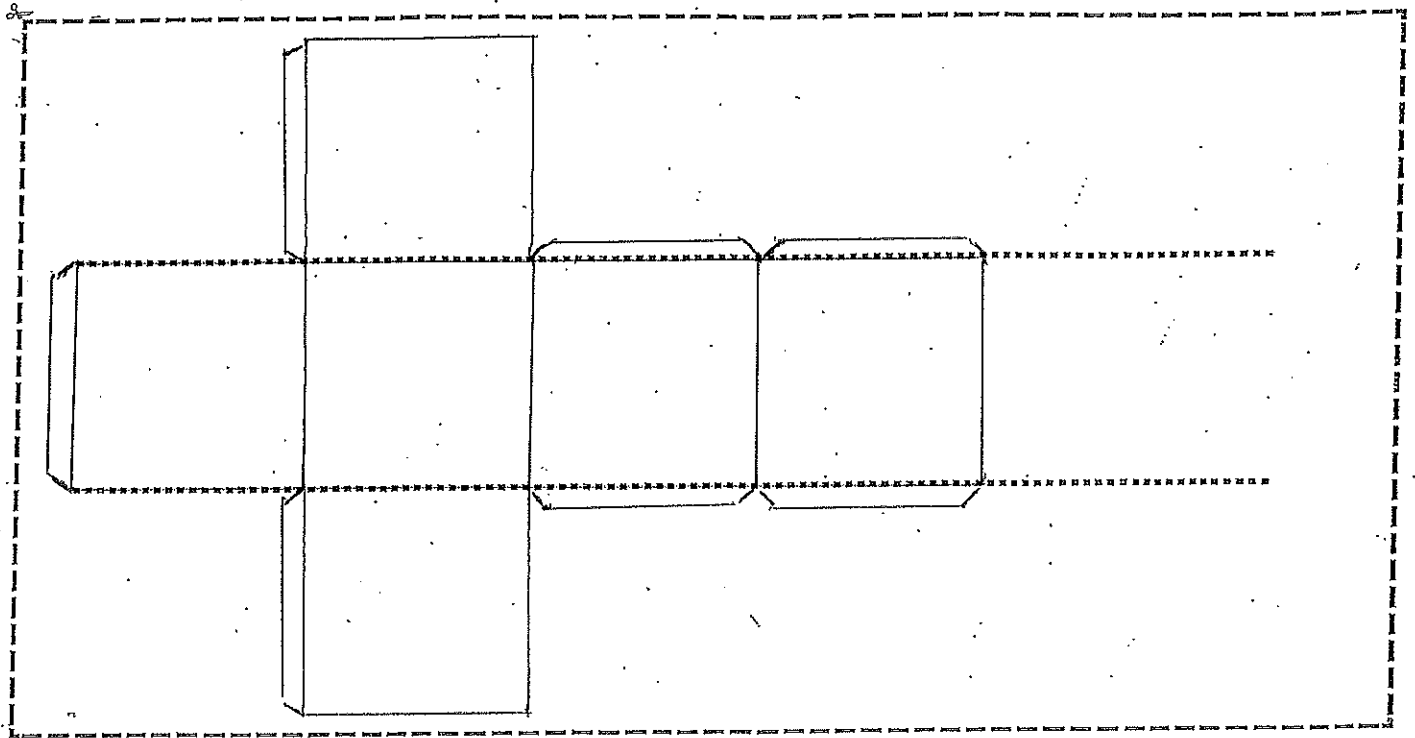
GÉOMÉTRIE (correction)

Construction de volumes 1



Un cube

- ▶ En t'aidant des lignes tracées, trace un patron de cube.
- ▶ Tu dessineras les 7 languettes.
- ▶ Tu découperas ton patron et tu construiras ton cube.



Un parallélépipède rectangle

- ▶ En t'aidant des lignes tracées, trace un patron de parallélépipède.
- ▶ Tu dessineras les 7 languettes.
- ▶ Tu découperas ton patron et tu construiras ton parallélépipède.

